# LES CENTAINES (1)

## 1 **Entoure** une centaine.

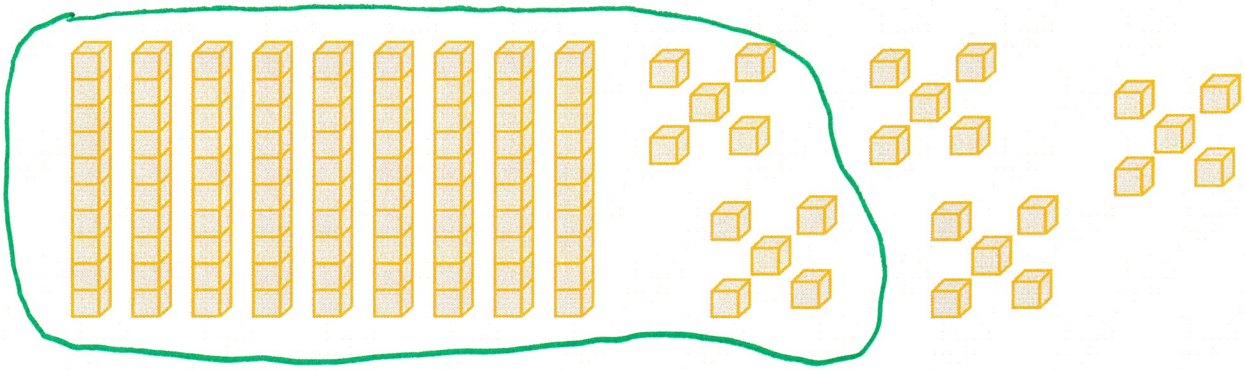

## 2 **Écris** les nombres représentés.

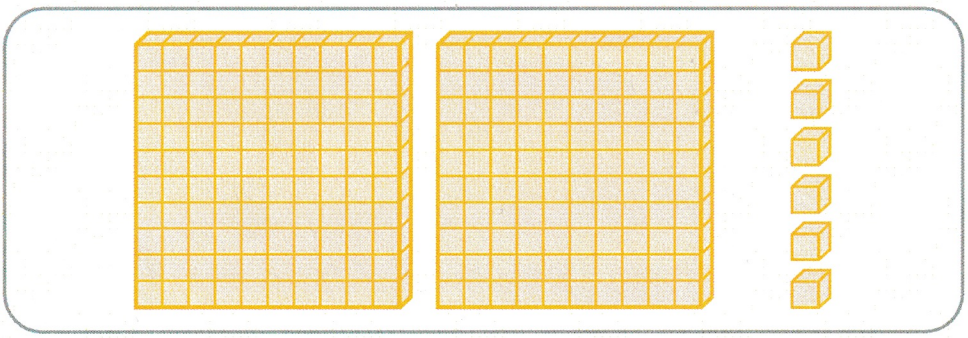

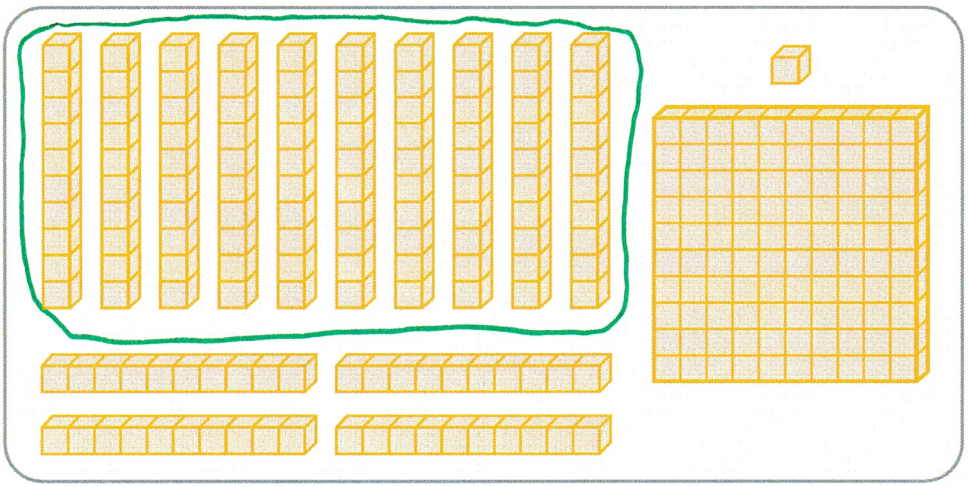

| centaines c | dizaines restantes d | unités restantes u |
|---|---|---|
| 2 | 0 | 6 |

Il y a 206 cubes.

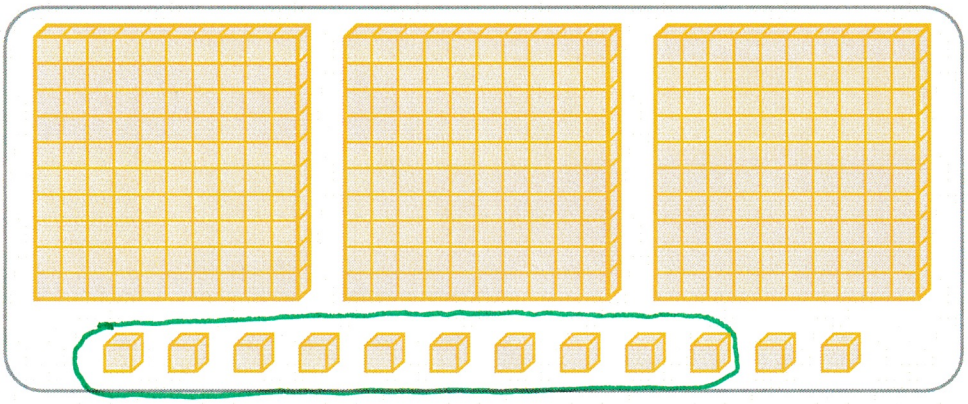

| centaines c | dizaines restantes d | unités restantes u |
|---|---|---|
| 2 | 4 | 1 |

Il y a 241 cubes.

| centaines c | dizaines restantes d | unités restantes u |
|---|---|---|
| 3 | 1 | 2 |

Il y a 312 cubes.

9

**Dessine** les centaines, dizaines et unités manquantes pour obtenir les nombres demandés. Tu n'as pas le droit de barrer.

146

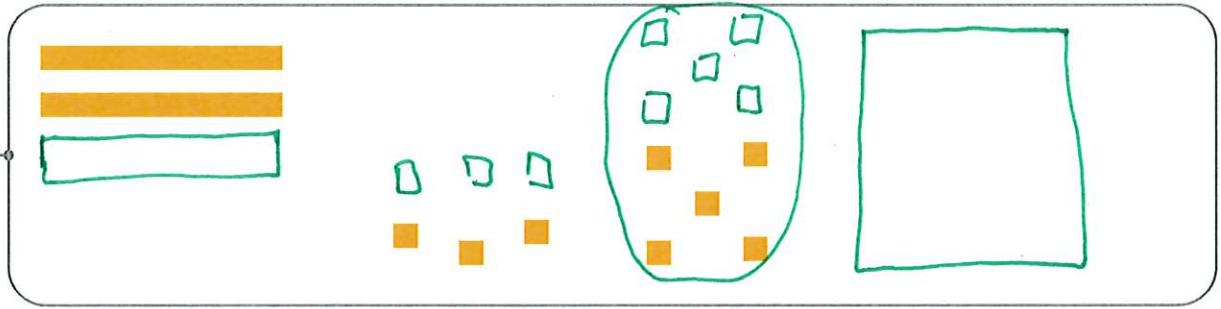

211

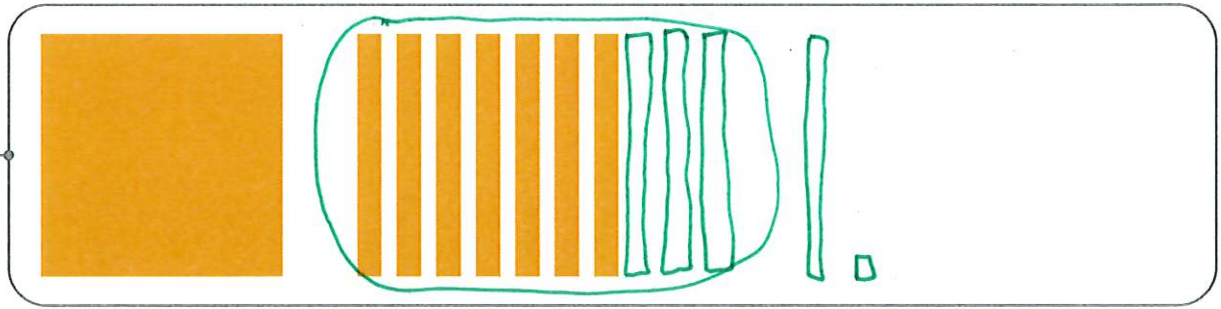