Jour d’école n°

.....

Aujourd’hui, nous sommes le :

..... / ..... / 20.....

© CJC 2022-Hatier

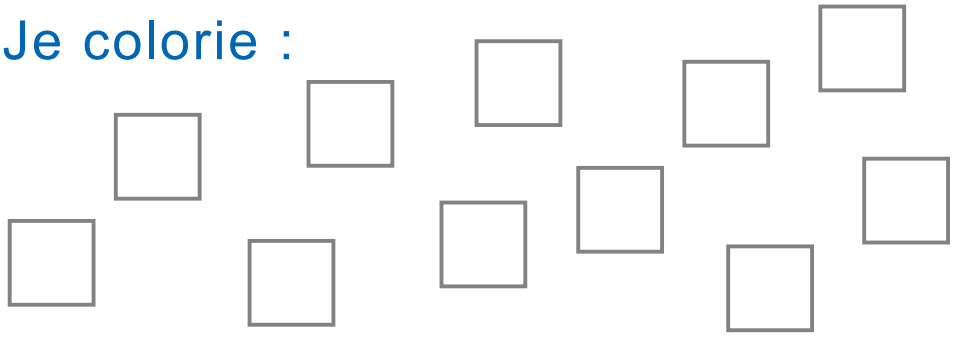

Je colorie :

J’entoure :

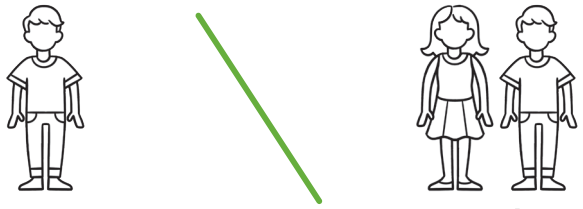

impair pair

© CJC 2022-Hatier

J’écris une **addition** **+**.

.....

J’écris une **soustraction** **−**.

.....

© CJC 2022-Hatier

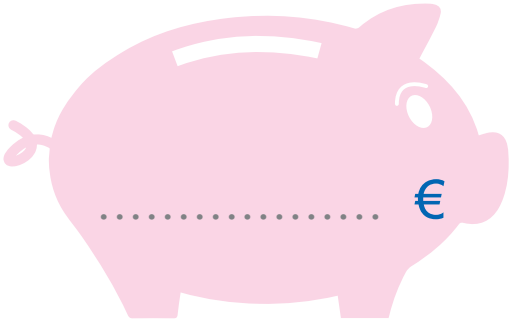

J’écris ce qu’il y a dans la tirelire.

..... €

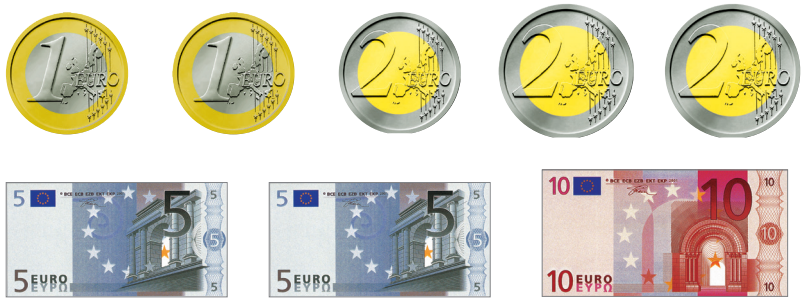

J’entoure ce qu’il y a dans la tirelire.

© CJC 2022-Hatier

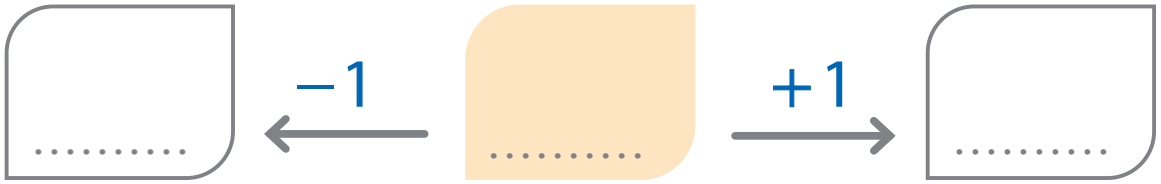

Je calcule :

© CJC 2022-Hatier

J’écris ce nombre en lettres.

.....

© CJC 2022-Hatier

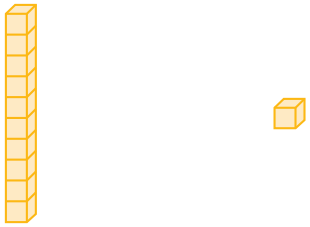

Dizaines

Unités restantes

....

Je décompose.

..... + ...

Je colorie.

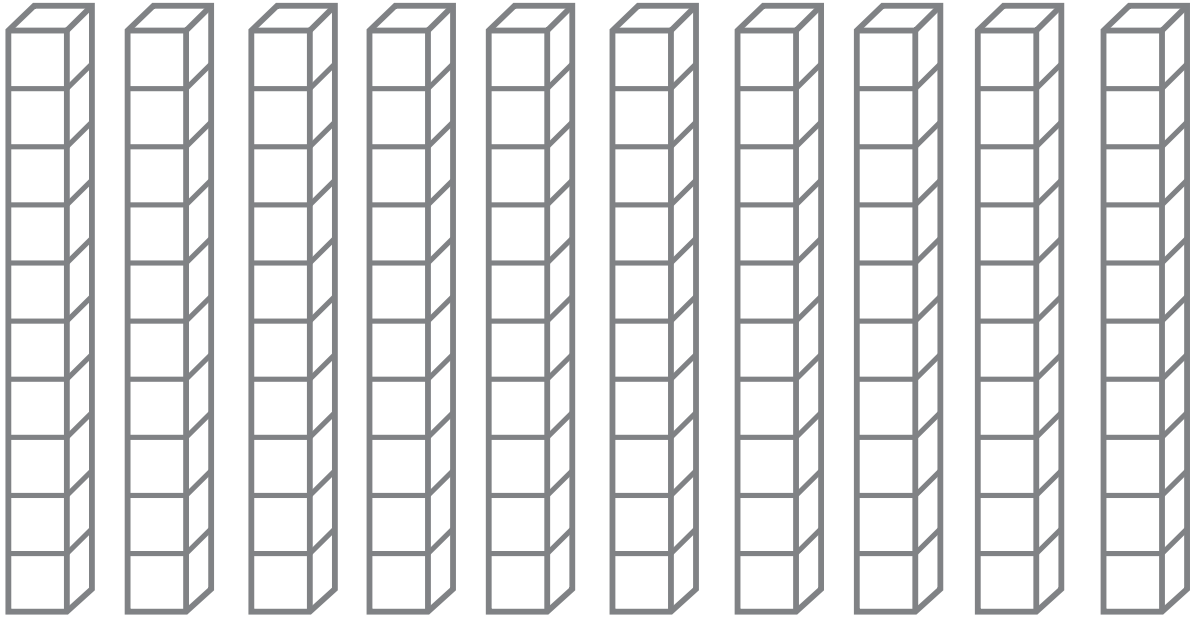

© CJC 2022-Hatier

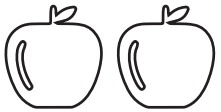

Je calcule le **double** du nombre.

.....

© CJC 2022-Hatier

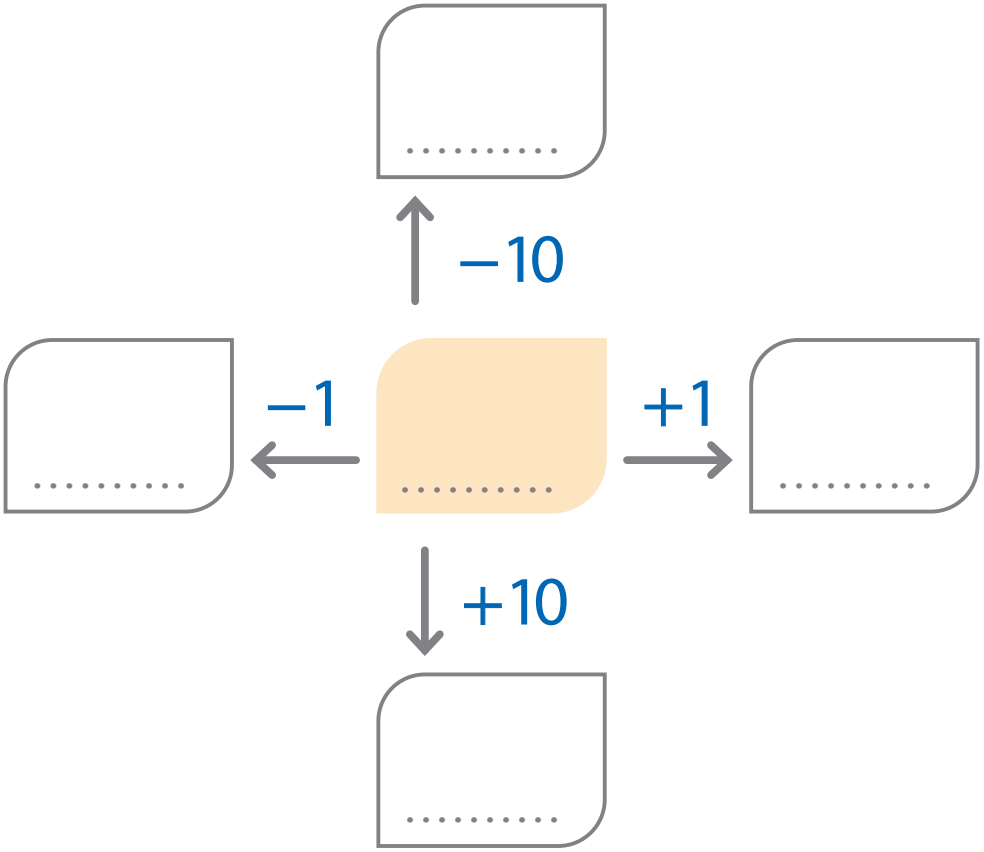

Je calcule.

© CJC 2022-Hatier

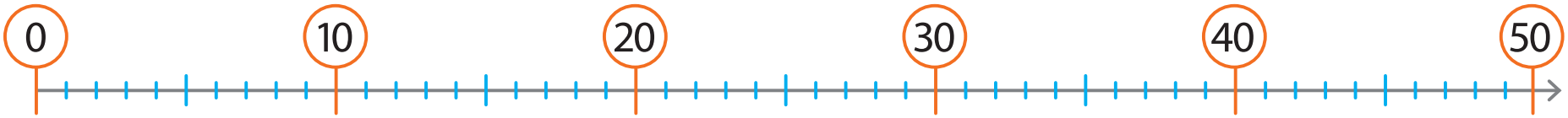

Je place sur la droite numérique.

© CJC 2022-Hatier

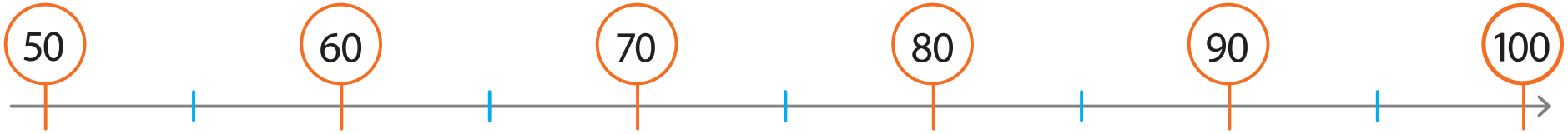

Je place approximativement sur la droite numérique.

© CJC 2022-Hatier

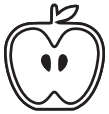

Je calcule
sa **moitié**.

.....

© CJC 2022-Hatier

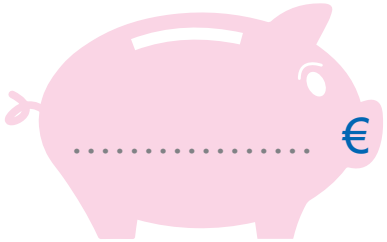

J’écris ce qu’il y a dans la tirelire.

..... €

Je dessine ce qu’il y a dans la tirelire.

© CJC 2022-Hatier

Je calcule.

..... + 1 = ...	..... + 10 = ...
..... − 1 = ...	..... − 10 = ...

© CJC 2022-Hatier

Je complète les suites logiques.

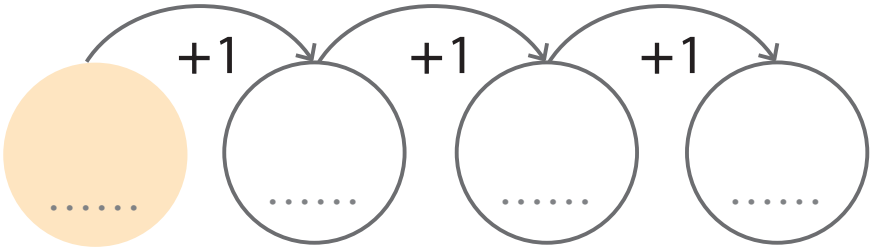

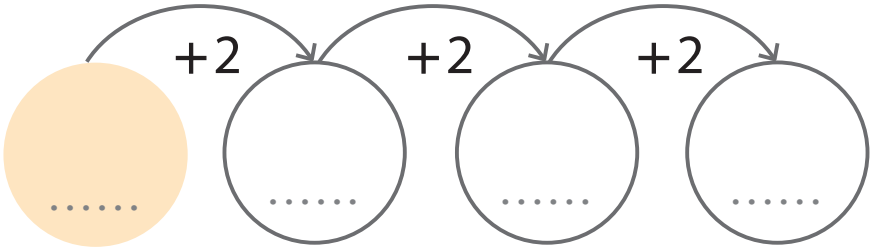

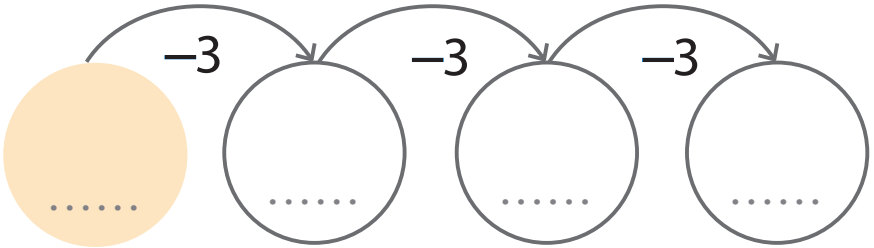

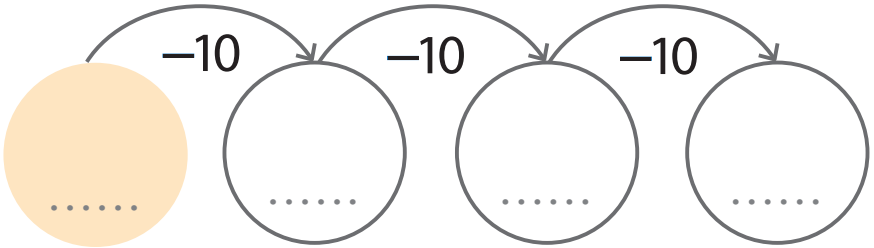

© CJC 2022-Hatier

Centaines	Dizaines restantes	Unités restantes
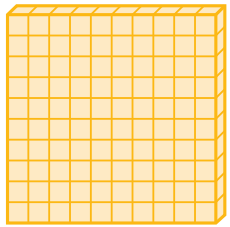	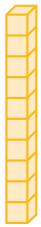	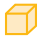
.....	.....	.....

Je décompose.

..... + ... + ...

© CJC 2022-Hatier

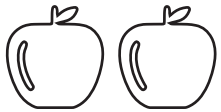

Je calcule
son **double**.

2 × ..... = ...

© CJC 2022-Hatier

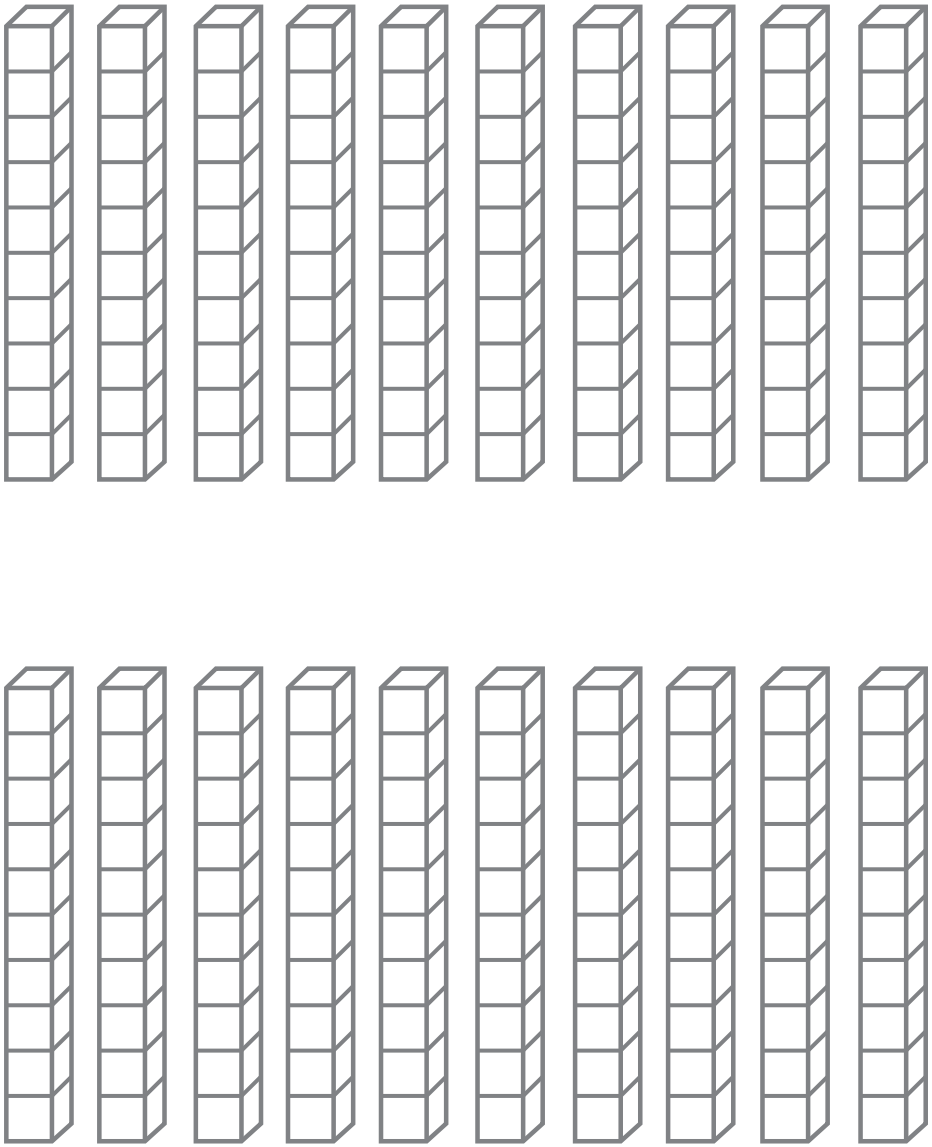

Je colorie.

© CJC 2022-Hatier

Je complète les suites logiques.

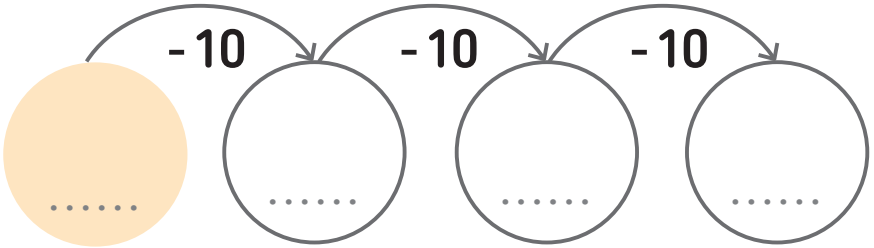

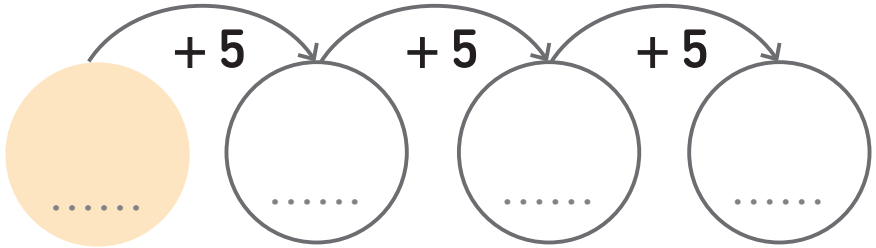

© CJC 2022-Hatier

J’encadre le nombre du jour :

.....	<	.....	<	.....
Dizaine **précédente**				Dizaine **suivante**

© CJC 2022-Hatier

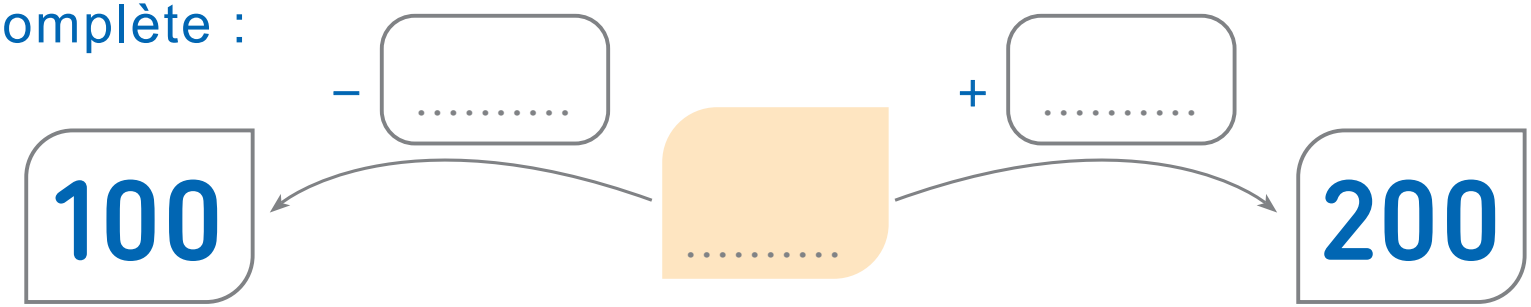

Je complète :

© CJC 2022-Hatier